República Argentina
O'Carrol # 850- Fono 72- 2230332 Rancagua

GUÍA DE MATEMÁTICA 1º BÁSICO

Semana 14 del 29 de junio al 03 de julio

Nombre:	
Curso:	**Fecha :**
OA : Relacionar la acción de agregar con la adición de números del 0 al 10 con material concreto, pictórico y simbólico.	

Usar palos de helado para sumar

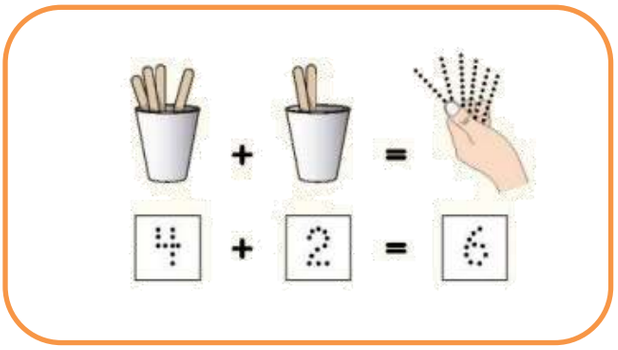

Instrucciones:

- **Usa dos vasos.**
- **Pon en el primer vaso la cantidad de palos de helado que muestra la figura. Luego agrega en el segundo vaso los palitos que se muestran.**

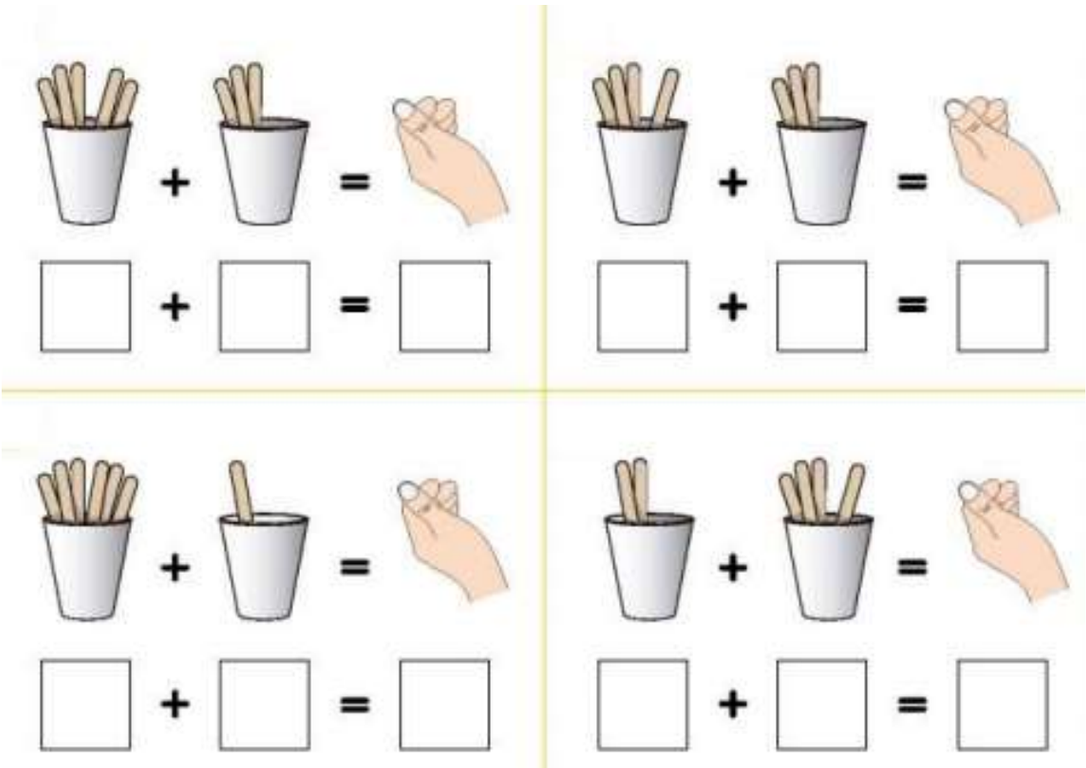

- **Toma todos los palos de helado de los dos vasos en la mano, cuéntalos y dibújalos en la mano de la figura.**
- **Completa la frase numérica.**

Cuando se **agregan** elementos a una colección, se **suman**.
Agregar se relaciona con la **adición**.

Hay ●●●●● Agrego ●● Ahora hay ●●●●●●●

5 más 2 son 7

5 + 2 = 7

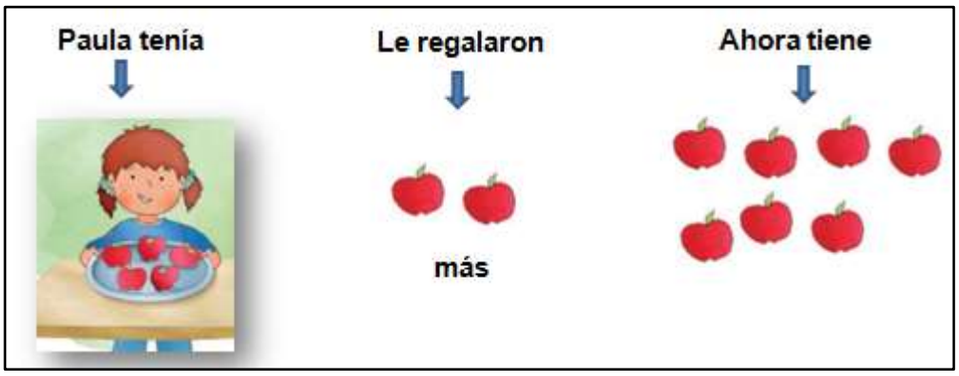

Observa cada situación y completa:

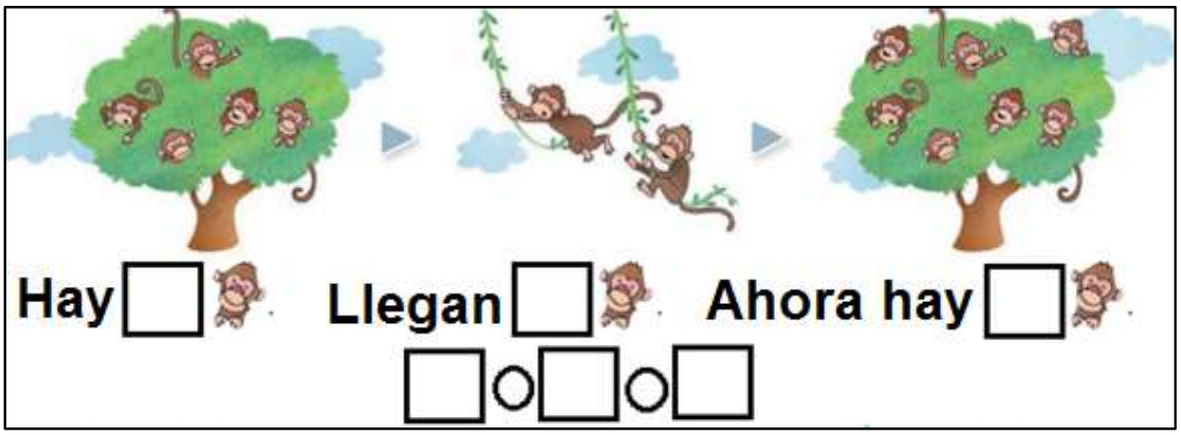

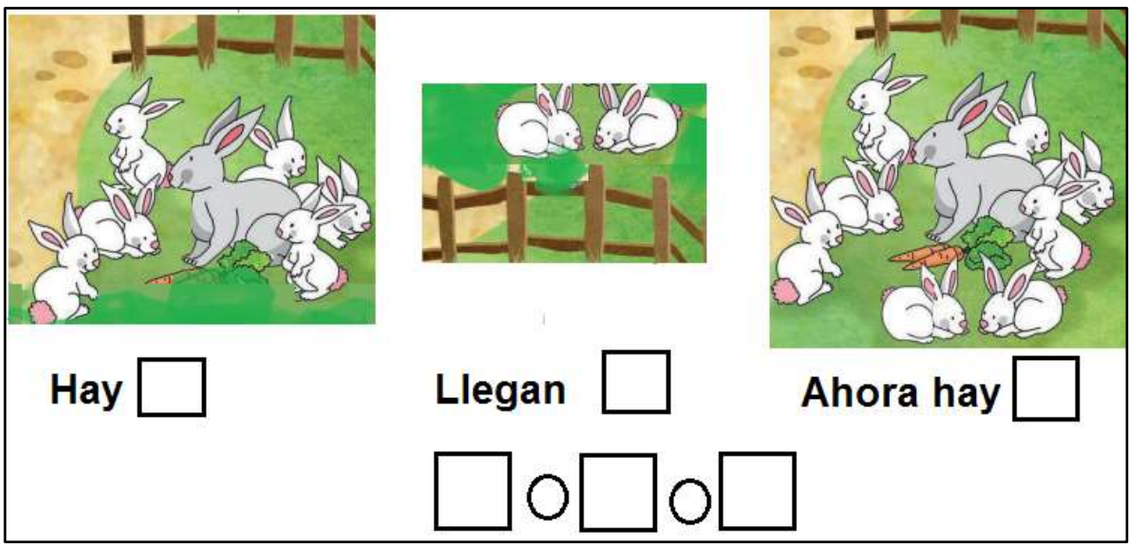

Sumar con fichas

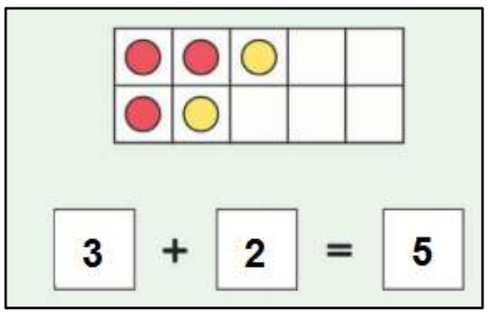

Escribe cuántas fichas hay de cada color y completa cada oración numérica.

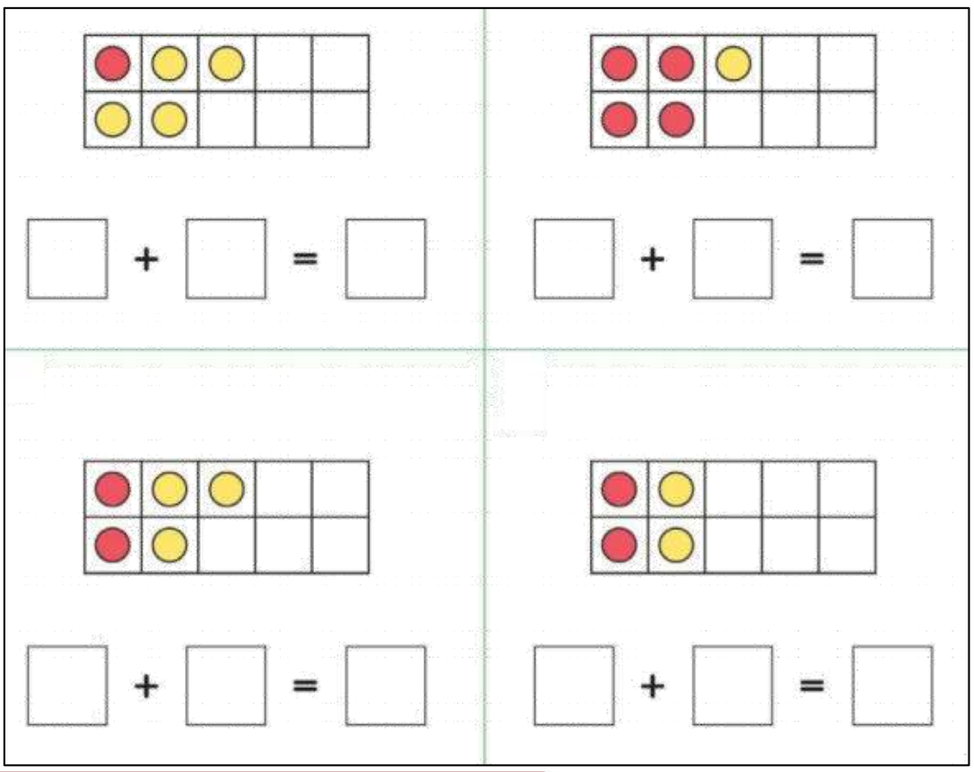

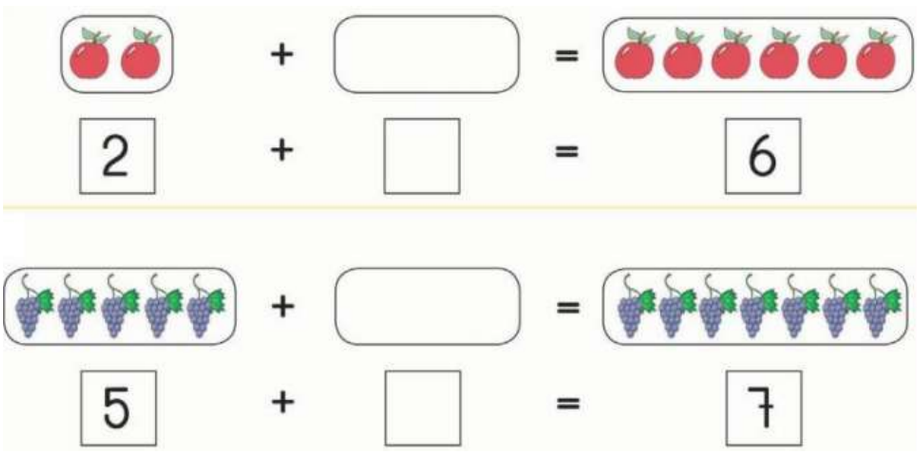

¿Cuántas tengo que agregar?

Completa dibujando los objetos que faltan y escribiendo el número que falta para completar la oración numérica.